ĆWICZENIE 15

1.

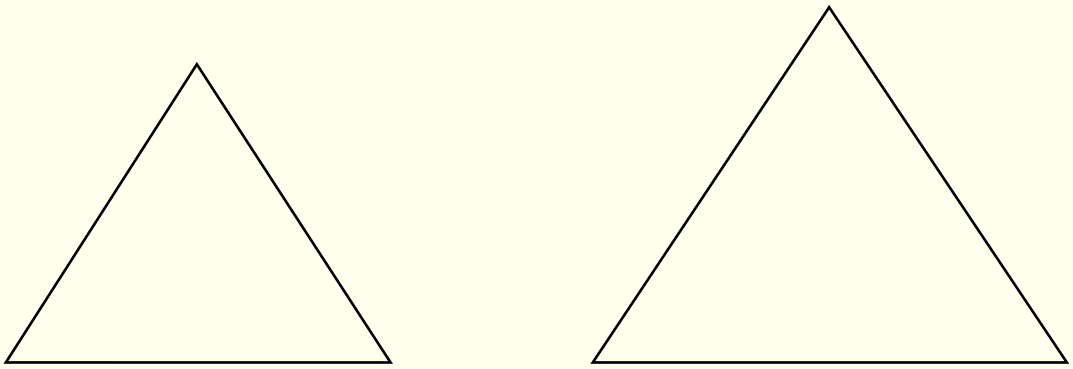

Która figura jest mniejsza?

2.

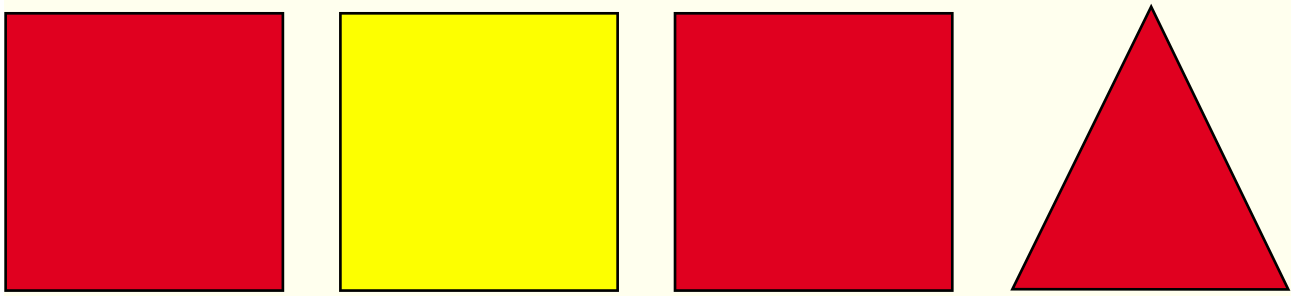

Które figury są takie same?

3.

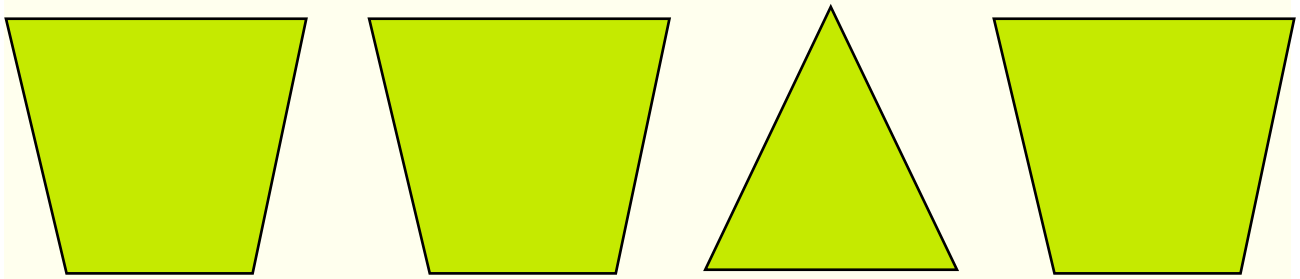

Która figura różni się od pozostałych?